DIBUJO TÉCNICO 1º BACHILLERATO CURSO 2002-2003
EJERCICIOS SISTEMA DIEDRICO

Colegio Sta. María del Pilar

7.- INTERSECCIÓN DE PLANOS INTERSECCIÓN DE RECTA Y PLANO

1.-

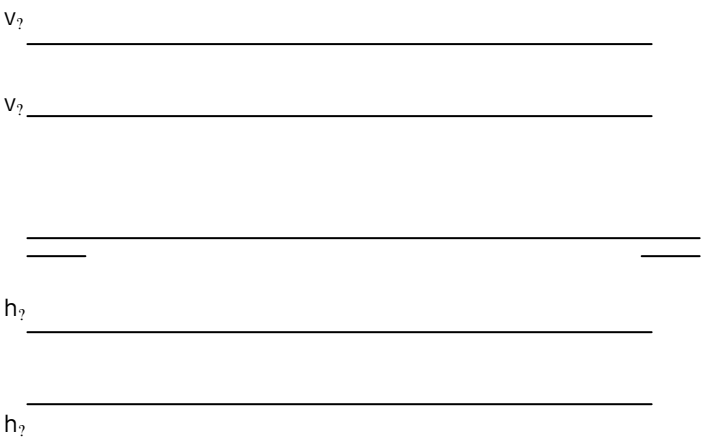

Hallar la recta intersección de los dos planos

2.-

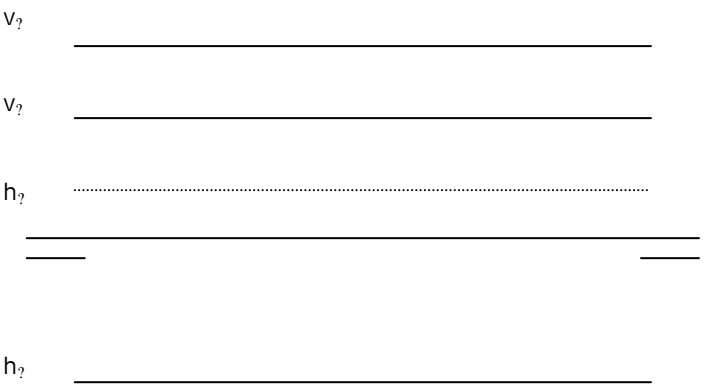

Hallar la recta intersección de los dos planos

3.-

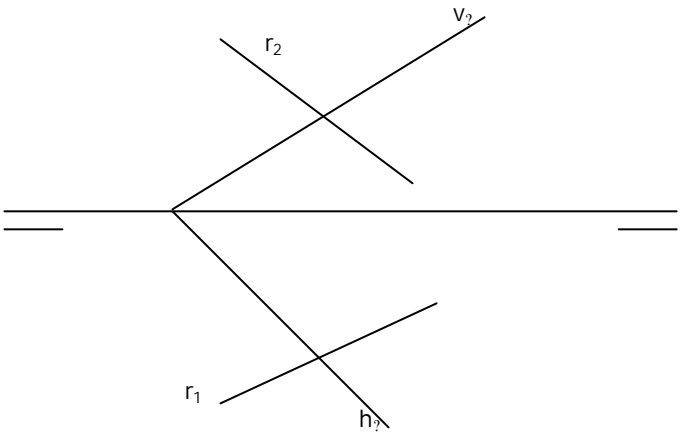

Hallar el punto de intersección de la recta y el plano

4.-

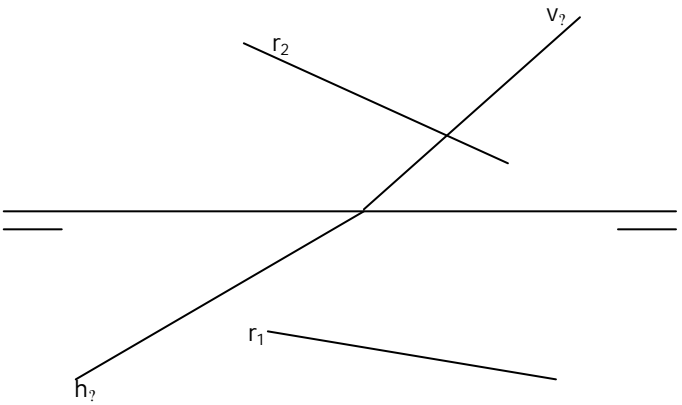

Hallar el punto de intersección de la recta y el plano

5.-

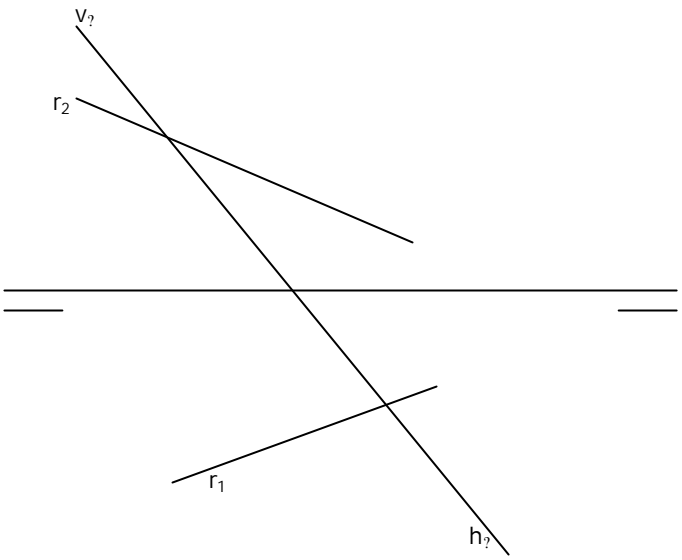

Hallar el punto de intersección de la recta y el plano

5.-

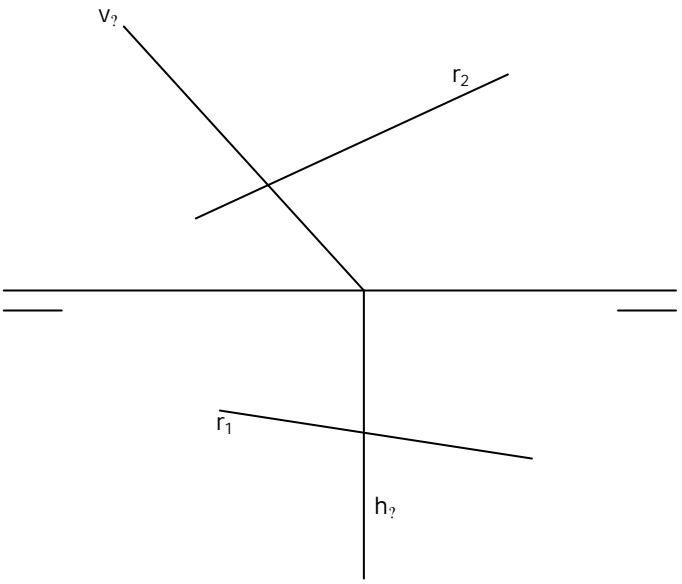

Hallar el punto de intersección de la recta y el plano